БЕЗОПАСНАЯ СРЕДА

РОССИЯ — МОИ ГОРИЗОНТЫ

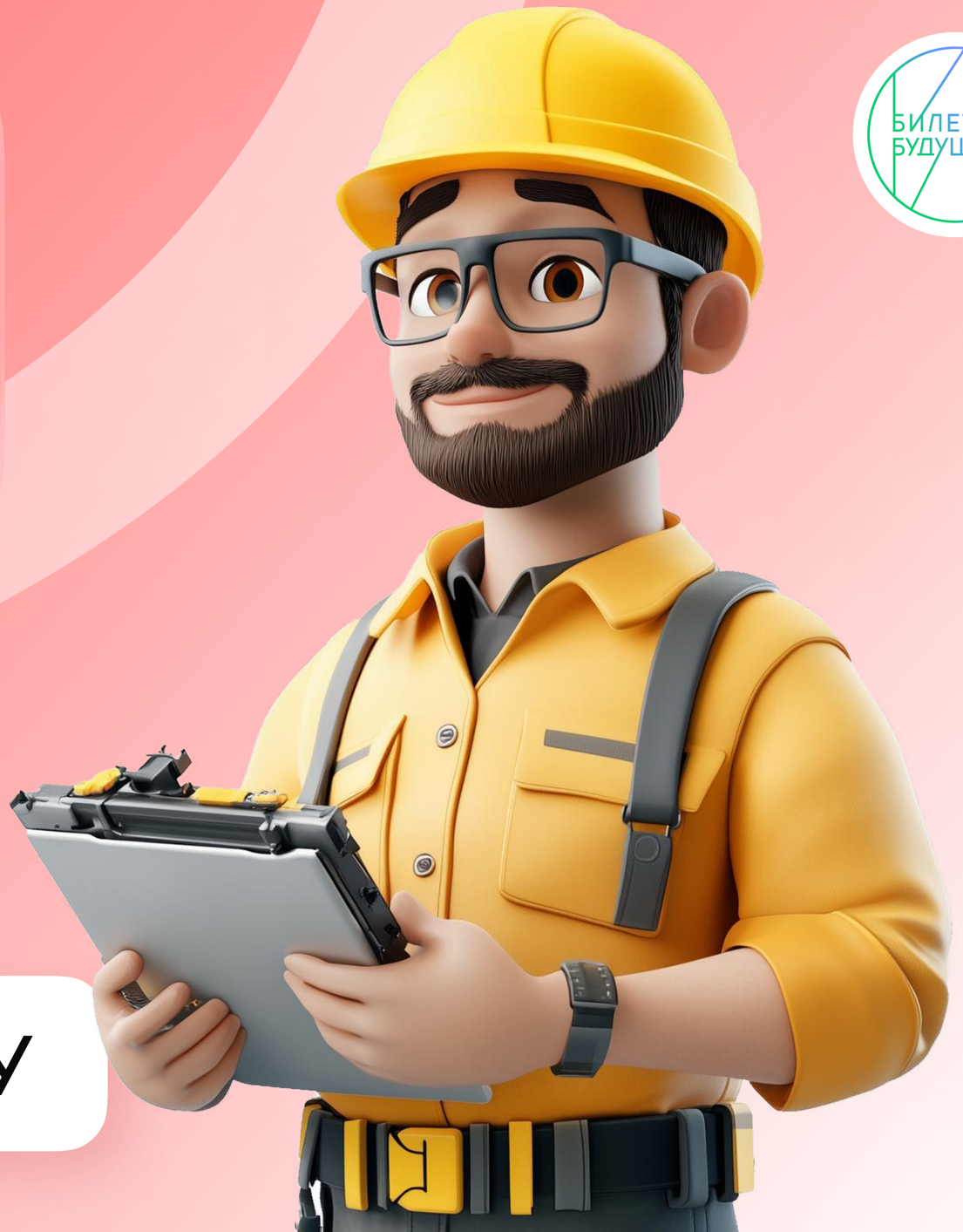

Наладчик станков с ЧПУ

Чертёж опоры

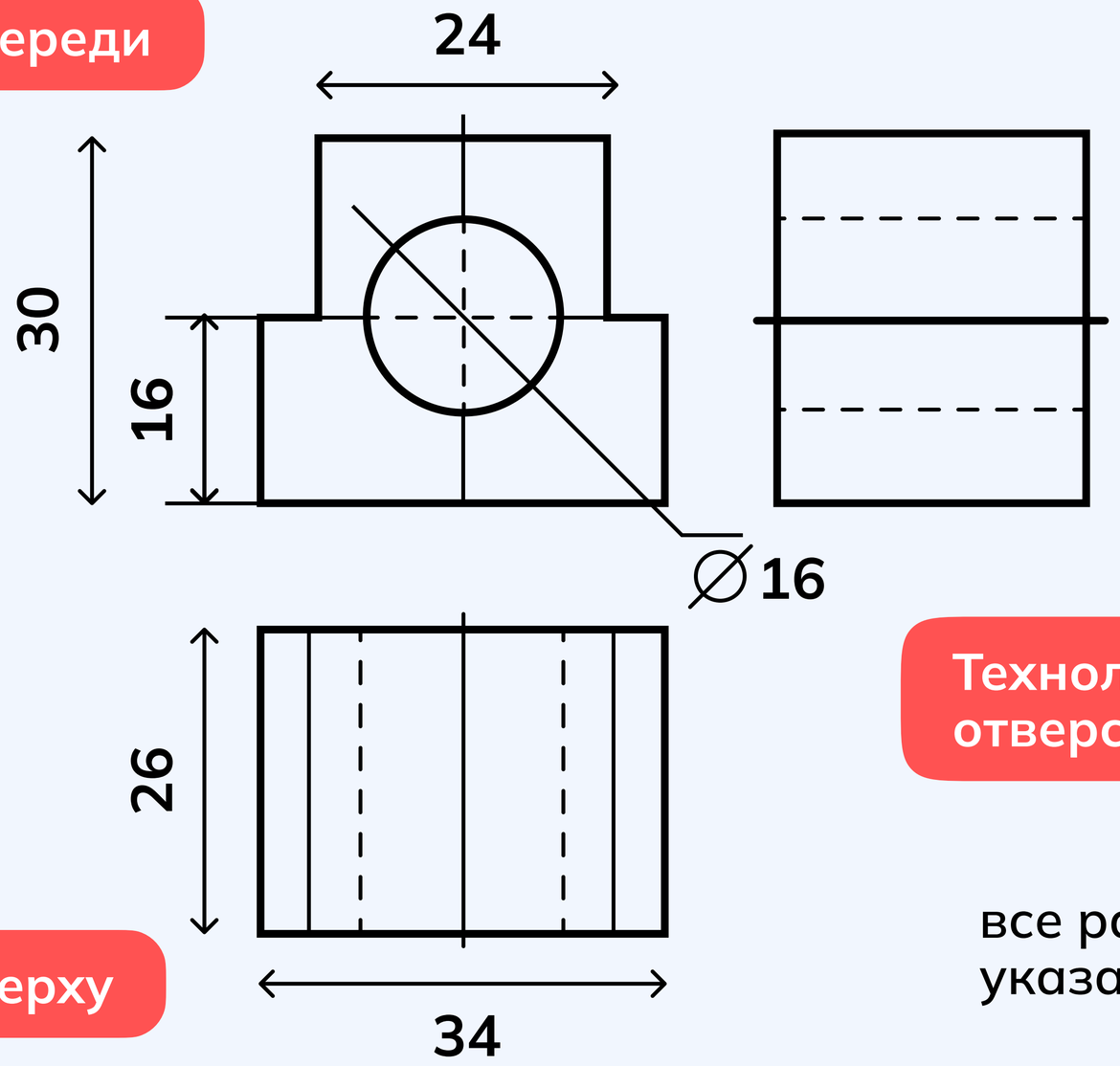

все размеры указаны в мм

Внимательно изучите **чертёж опоры.**

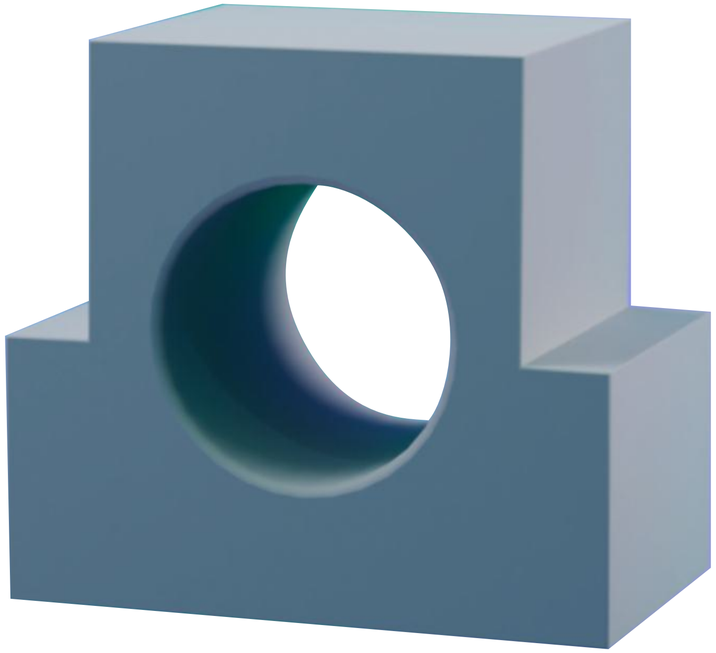

У вас есть описания к главным инструментам, которые использует наладчик, и их изображения.
Рассмотрите каждый из них.

Задача: выбрать из предложенных инструментов тот, который поможет обмерить получившуюся деталь наиболее точно.

Дополнительное задание

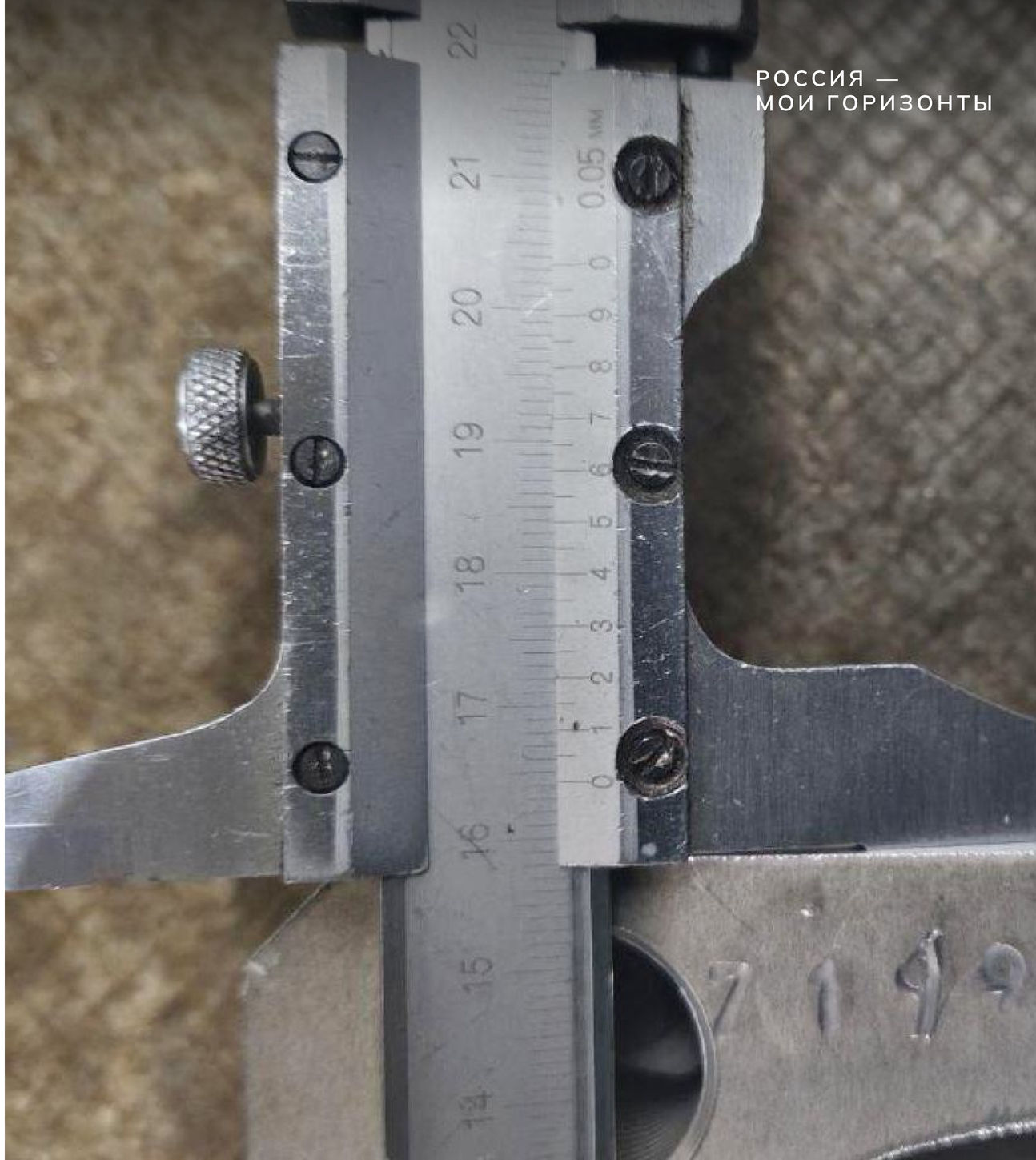

Внимательно изучите
числа на шкале
и соотнесите
их с чертежом.

Соответствуют
ли измерения чертежу,
по которому изготовили
деталь?

Дополнительное задание

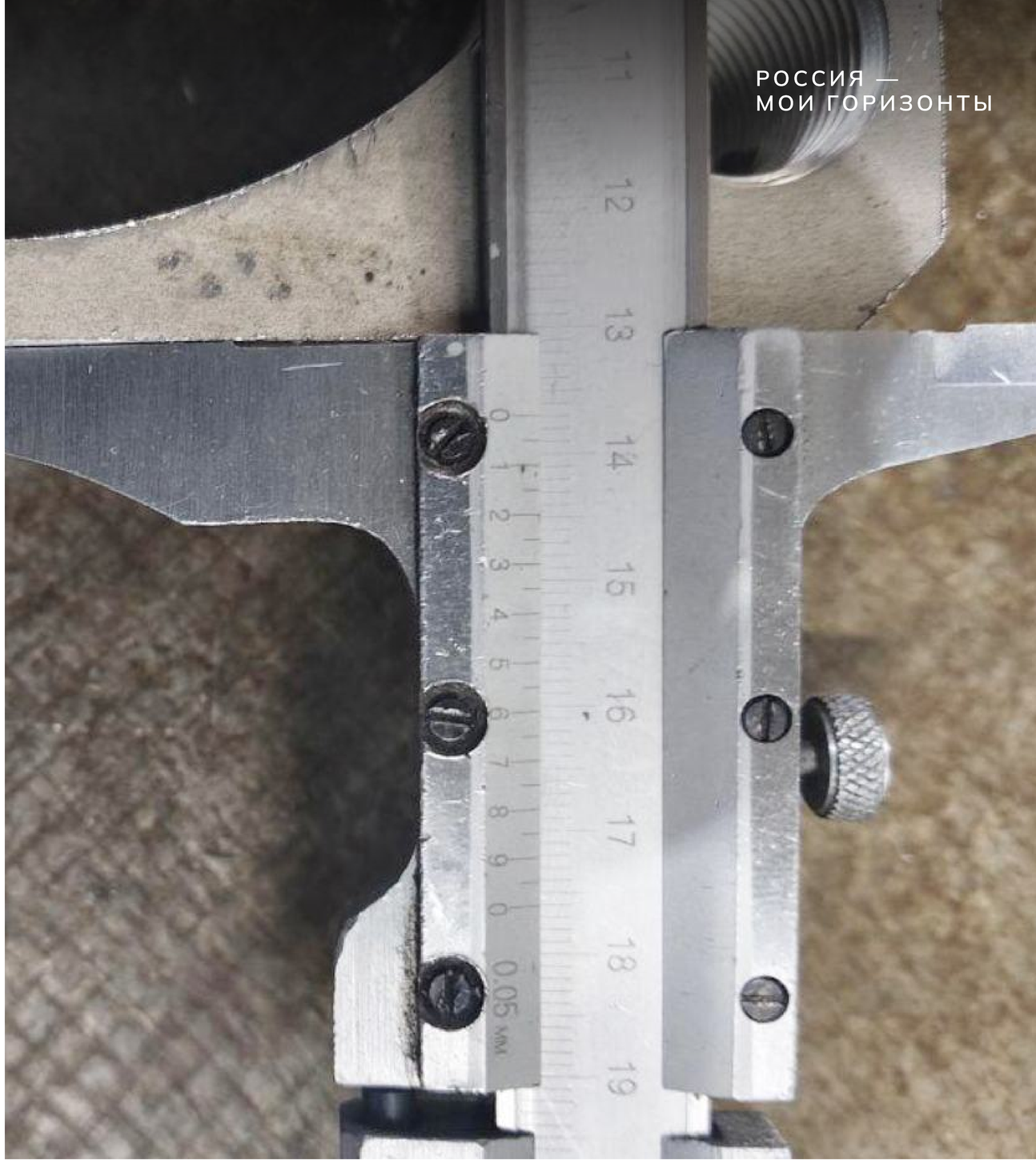

Внимательно изучите
числа на шкале
и соотнесите
их с чертежом.

Соответствуют
ли измерения чертежу,
по которому изготовили
деталь?

Дополнительное задание

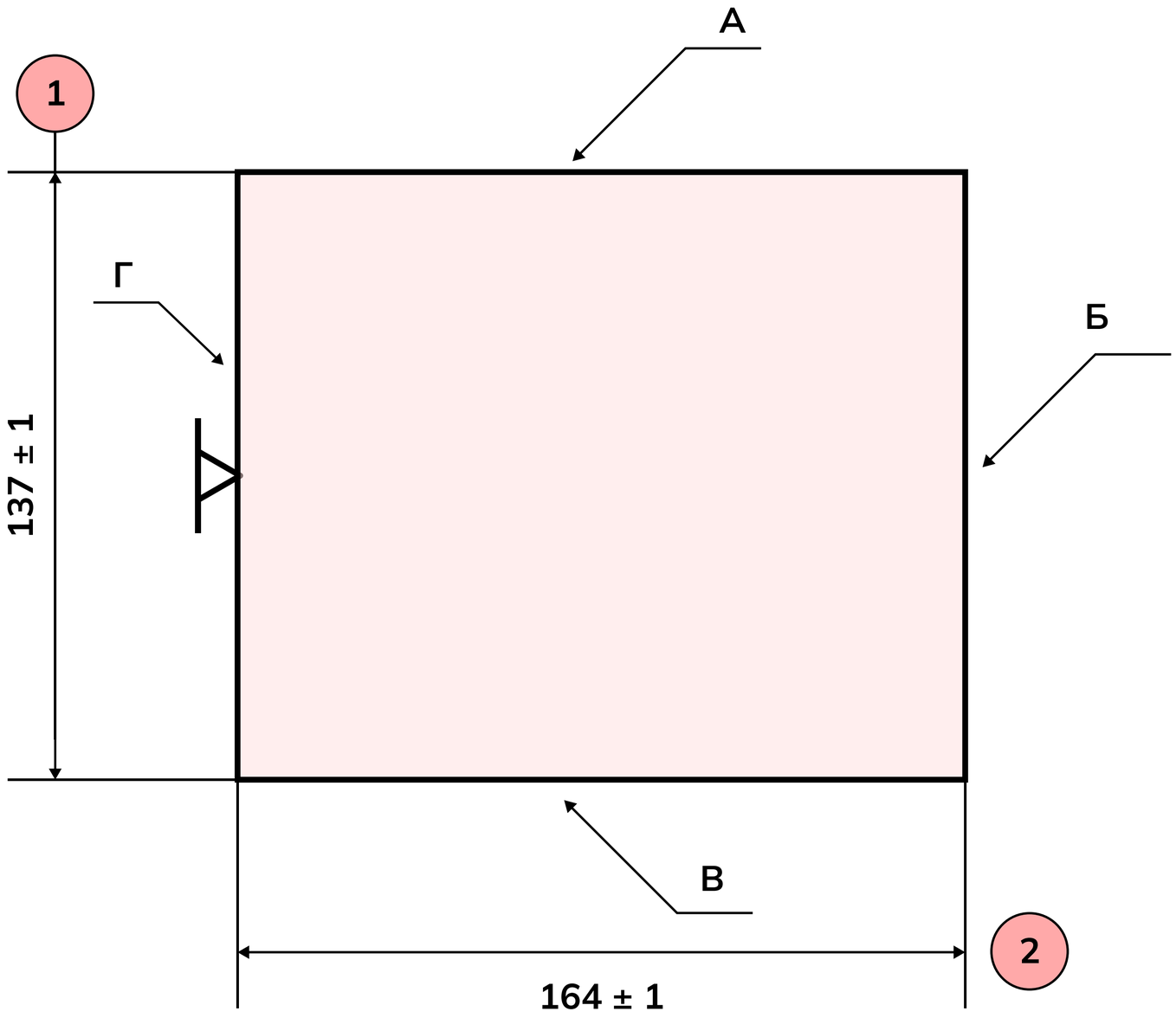

Внимательно изучите числа на шкале и соотнесите их с чертежом.

Соответствуют ли измерения чертежу, по которому изготовили деталь?

Шаблон для заполнения формулы

Профессия: _____

Основные элементы:

Предмет профессиональной деятельности:

_____

Школьные предметы:

_____

Направление дополнительного образования:

_____

Дополнительные элементы:

Личные качества:

_____

Цели и ценности:

_____

Условия труда:

_____

Компетенции:

_____